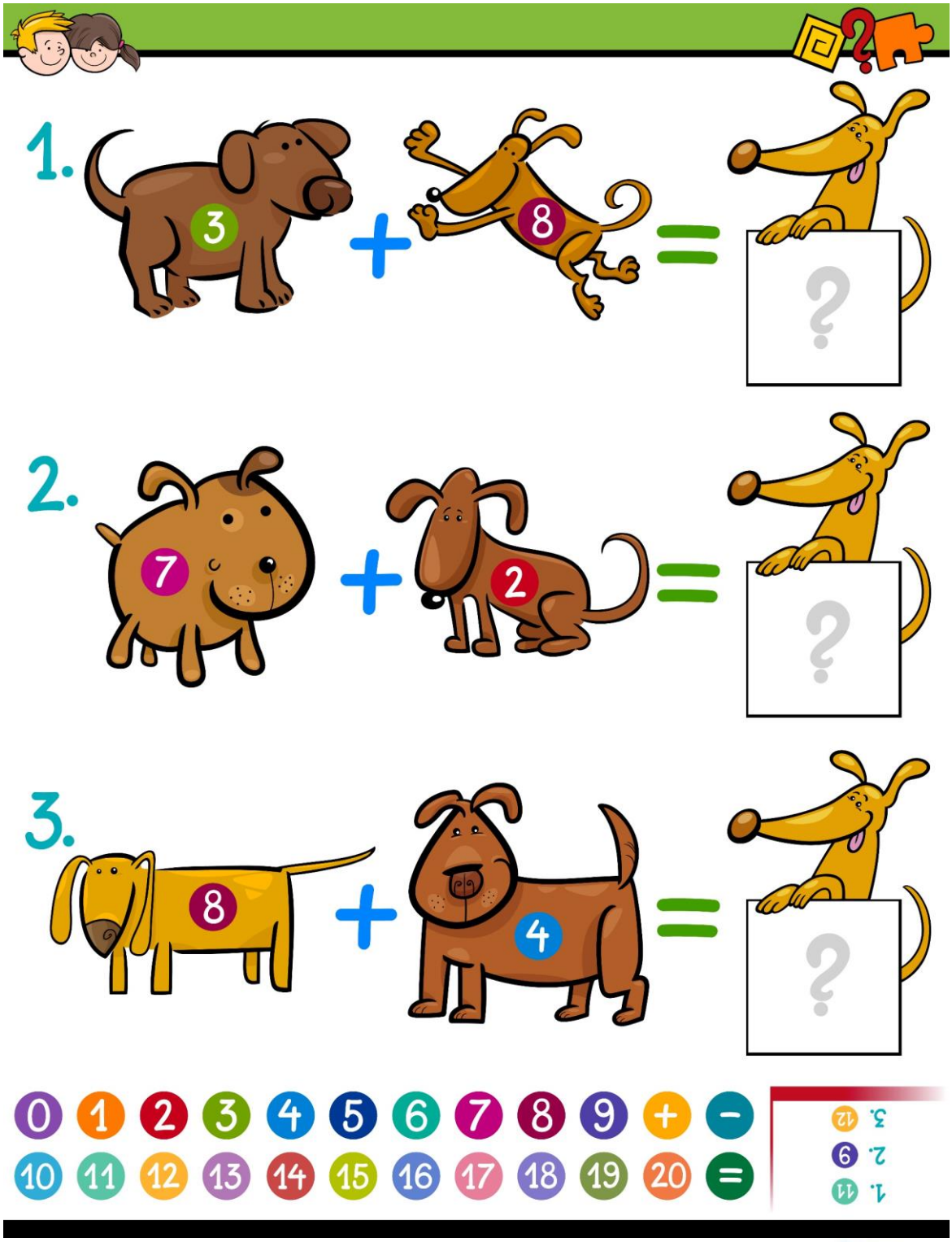

Qual é a soma?

Bebês & Crianças
Da gestação à infância, um guia para os pais!

@Todos os direitos reservados